Geometrie

Zadání

1. Narýsuj přímku r.

2. Narýsuj přímku e.
   Na přímce z vyznač bod J, který leží na přímce.
   Vyznač body F a G, které neleží na přímce.

3. Narýsuj úsečku AB. /AB/=6 cm

4. Narýsuj libovolnou úsečku KL a změř její délku v cm,
zapiš /IJ/ = cm.

Zadání

1. Narýsuj přímku s.

2. Narýsuj přímku h.

Na přímce h vyznač bod M, který leží na přímce.

Vyznač bod N, který leží na přímce. Vyznač body O a P, které neleží na přímce.

3. Narýsuj úsečku CD. /CD/= 4 cm

4. Narýsuj libovolnou úsečku ST a změř její délku v mm, zapiš /ST/ = mm.

Zadání

1. Narýsuj přímku s.

2. Narýsuj přímku h.

Na přímce h vyznač bod M, který leží na přímce.

Vyznač bod N, který leží na přímce. Vyznač body O a P, které neleží na přímce.

3. Narýsuj úsečku CD. /CD/= 4,3 cm

4. Udělej kamkoliv bod A. Narýsuj přímku b, která prochází bodem A. NArýsuj přímku c, která neprochází bodem A.

Zadání

1. Narýsuj přímku m.

2. Narýsuj přímku t.

Na přímce t vyznač bod A, který leží na přímce.

Vyznač bod B, který leží na přímce. Vyznač body Q, R, S, které neleží na přímce.

3. Narýsuj úsečku EF. /EF/= 60 mm

4. Udělej kamkoliv bod V. Narýsuj přímku u, která prochází bodem V. NArýsuj přímku g, která neprochází bodem V.

Rychlíci

Narýsuj libovolnou úsečku CD a změř její délku v cm, zapiš

|CD| = cm.